Repasse sur les pointillés, additionne et écris la bonne réponse dans la case

Prénom :.....

1 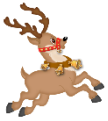	+	2 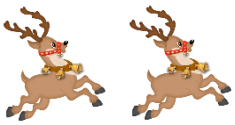	=	
1 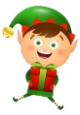	+	3 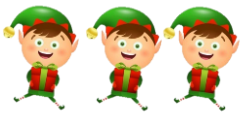	=	
2 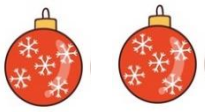	+	2 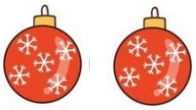	=	
3 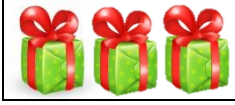	+	2 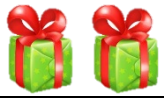	=	
1 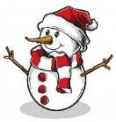	+	1 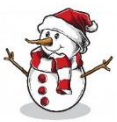	=	
3 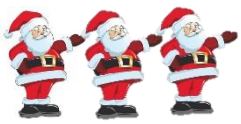	+	3 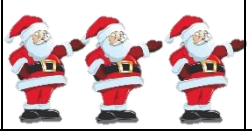	=	

Usage privé ou enseignant uniquement

Https://awomamslife.fr

Repasse sur les pointillés, additionne et écris la bonne réponse dans la case

Prénom :.....

Usage privé ou enseignant uniquement

Https://awomamslife.fr